1 100 알기

33

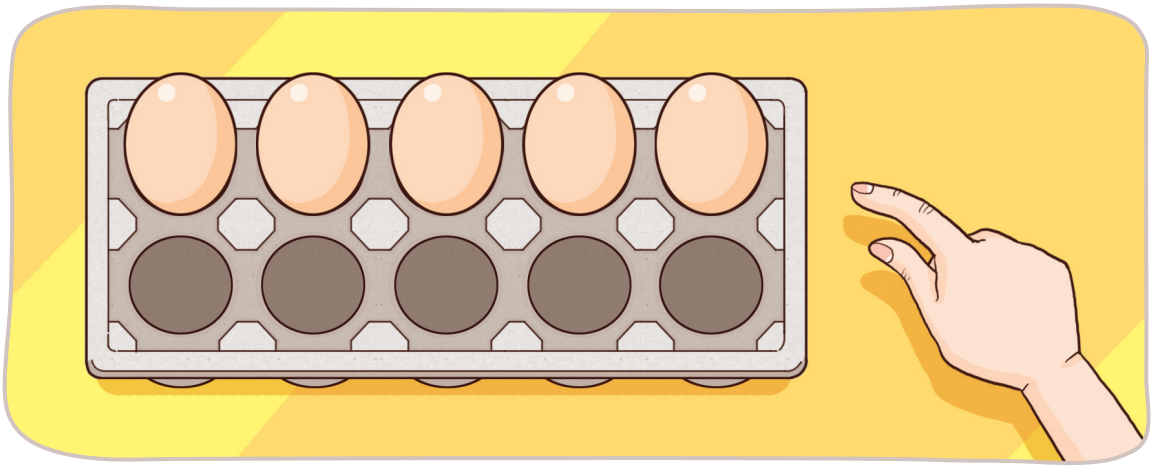

달걀판에 달걀을 채우고 모두 몇 개인지 알아봅시다.

• 달걀이 모두 [ ] 개입니다.

여러 가지 물건으로 10을 나타내 봅시다.

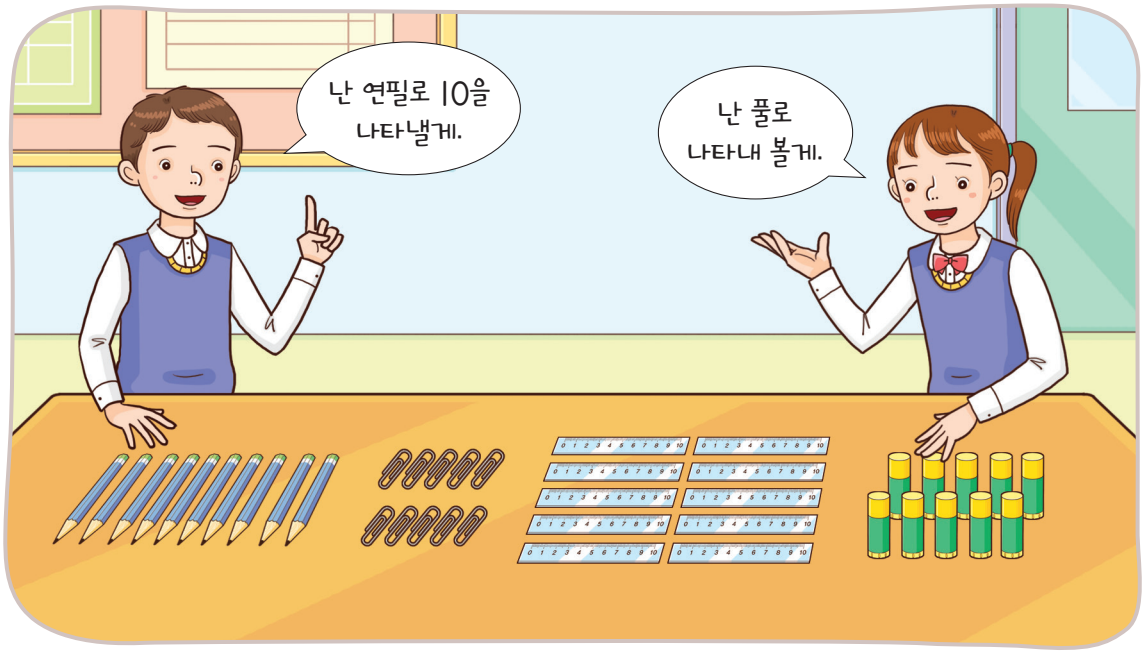

다음 중 개수가 10개인 것을 찾아 색칠해 봅시다.

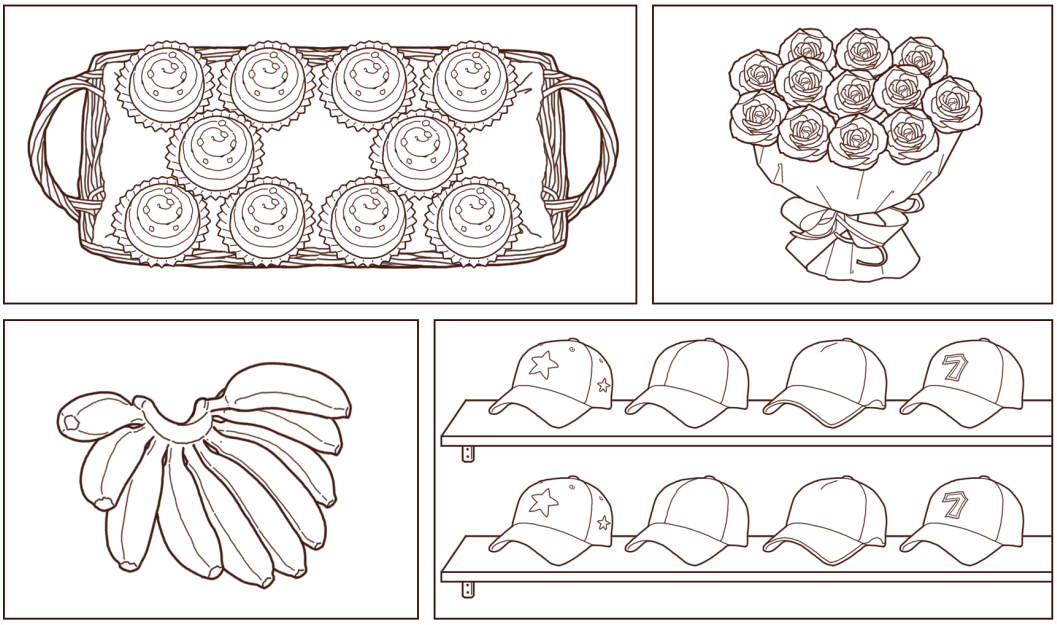

낱개 모형으로 10을 표현해 십 모형과 비교해 봅시다.

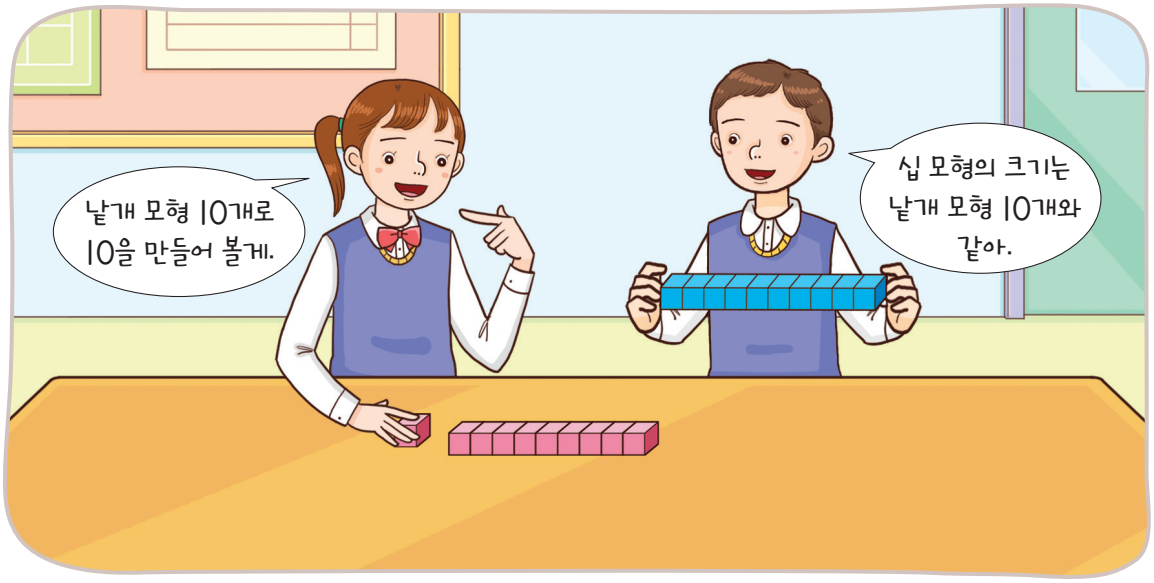